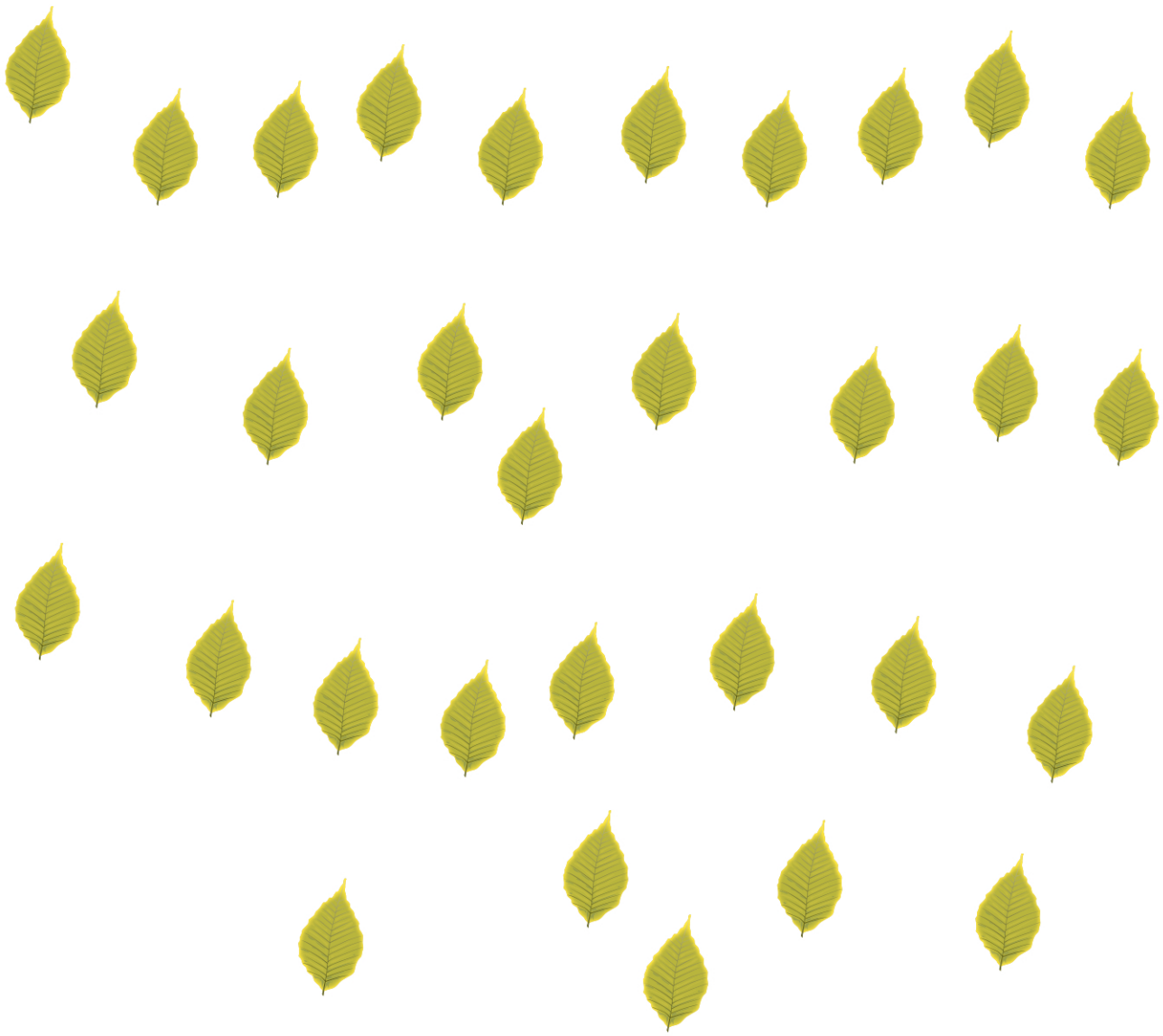

Dénombre les éléments de cette collection :

d	u

Écris l'opération pour décomposer le nombre
.....

Il y a ..... éléments.

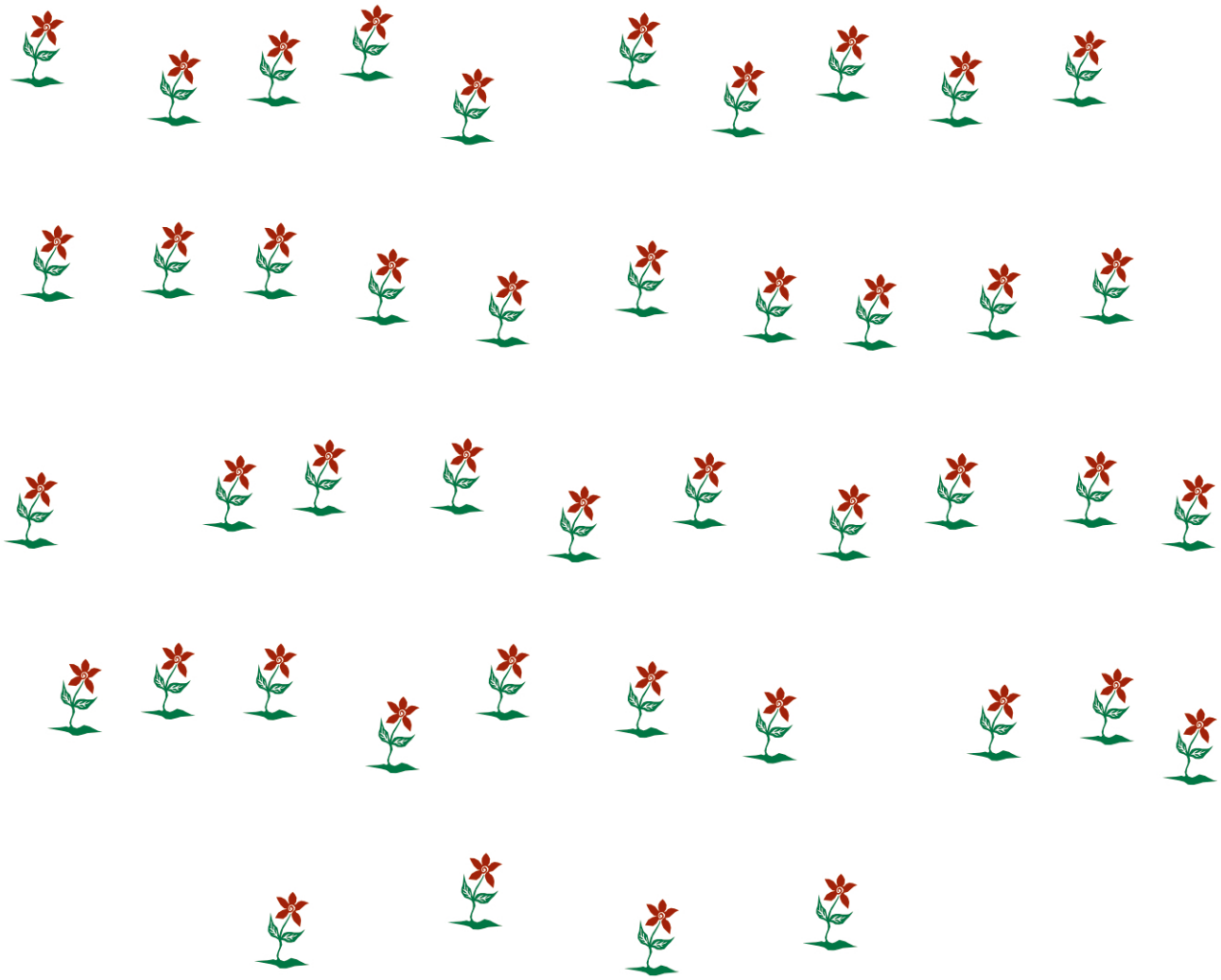

Dénombre les éléments de cette collection :

d	u

Écris l'opération pour décomposer le nombre
.....

Il y a ..... éléments.

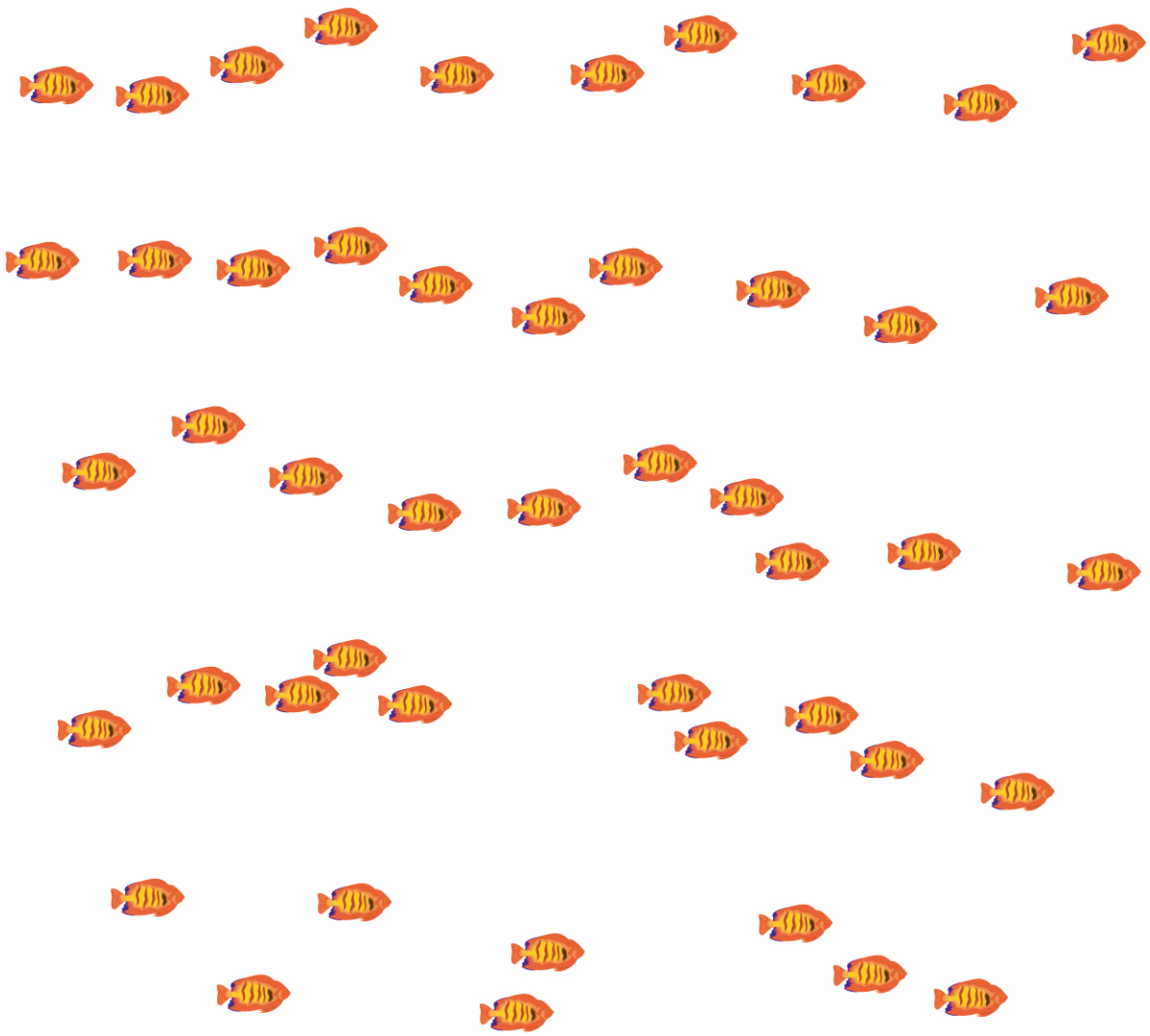

Dénombre les éléments de cette collection :

d	u

Écris l'opération pour décomposer le nombre
.....

Il y a ..... éléments.

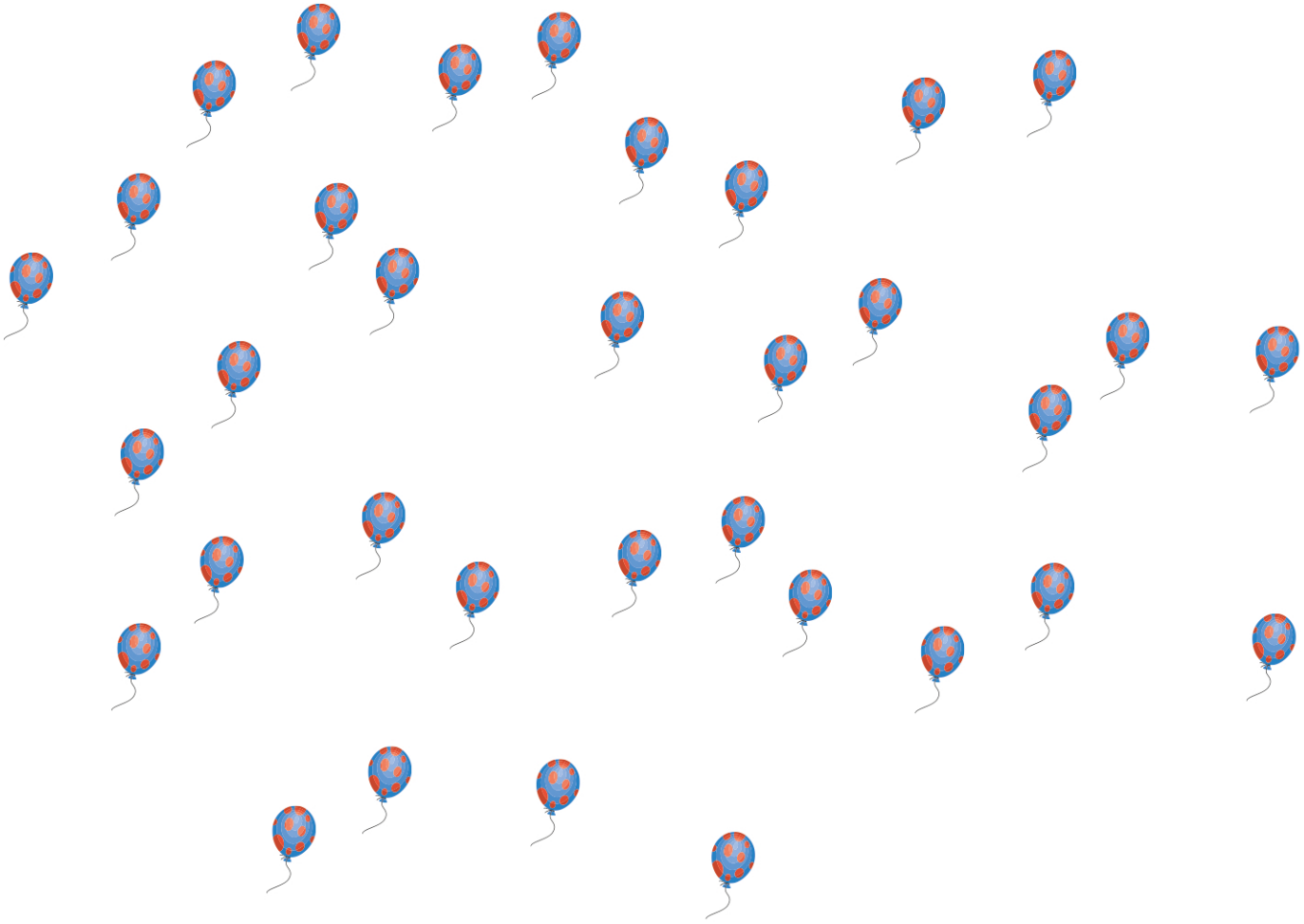

Dénombre les éléments de cette collection :

d	u

Écris l'opération pour décomposer le nombre
.....

Il y a ..... éléments.

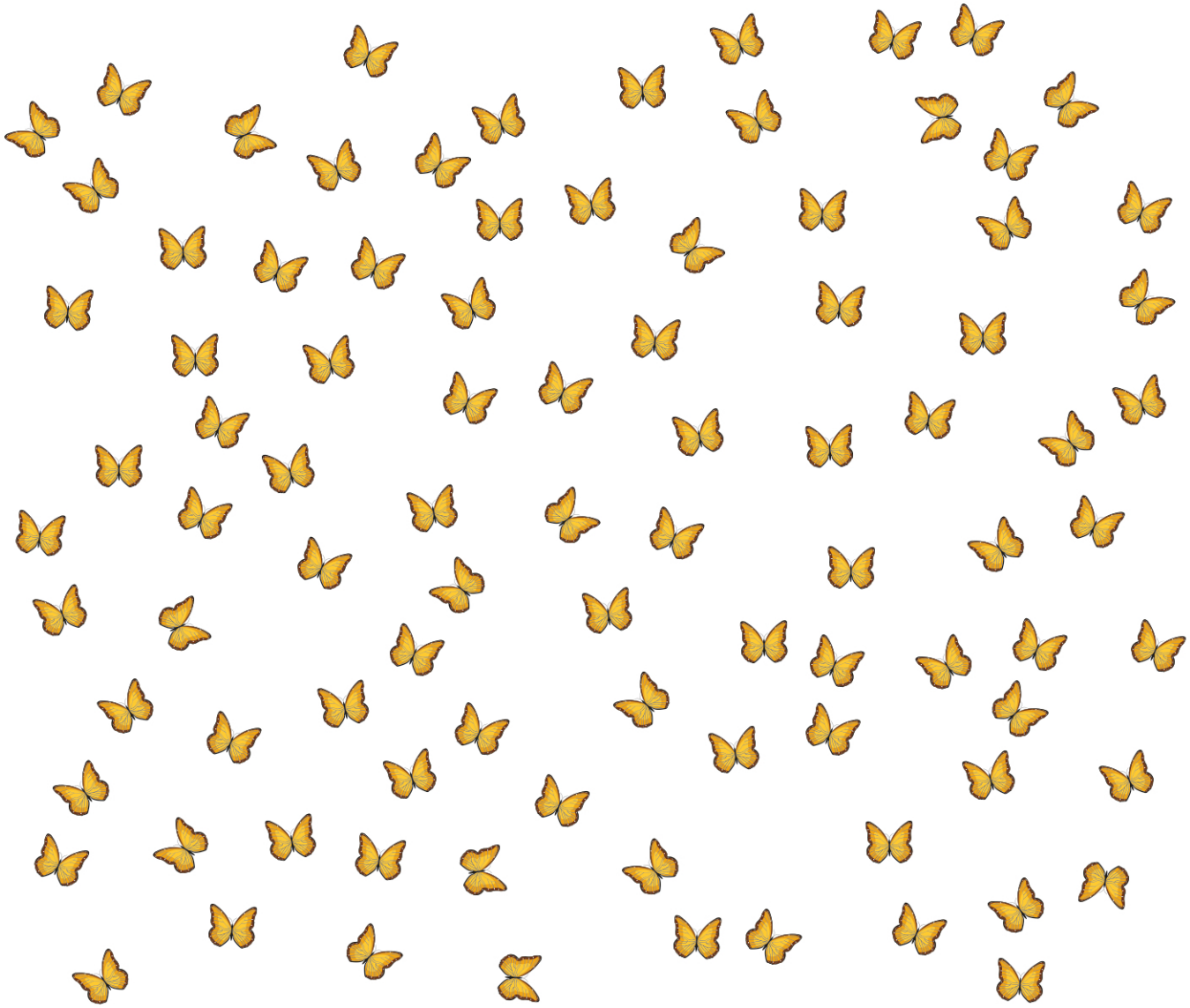

Dénombre les éléments de cette collection :

d	u

Écris l'opération pour décomposer le nombre
.....

Il y a ..... éléments.